Kontakt: e.biernacka@sp90edu.gdansk.pl

To już umiem , to już wiem……

Wpisz właściwe liczby.

10 → o 4 więcej → ◯

14 → o 8 mniej → ◯

6 → o 7 więcej → ◯

8 → o 5 więcej → ◯

12 → o 6 mniej → ◯

13 → o 3 mniej → ◯

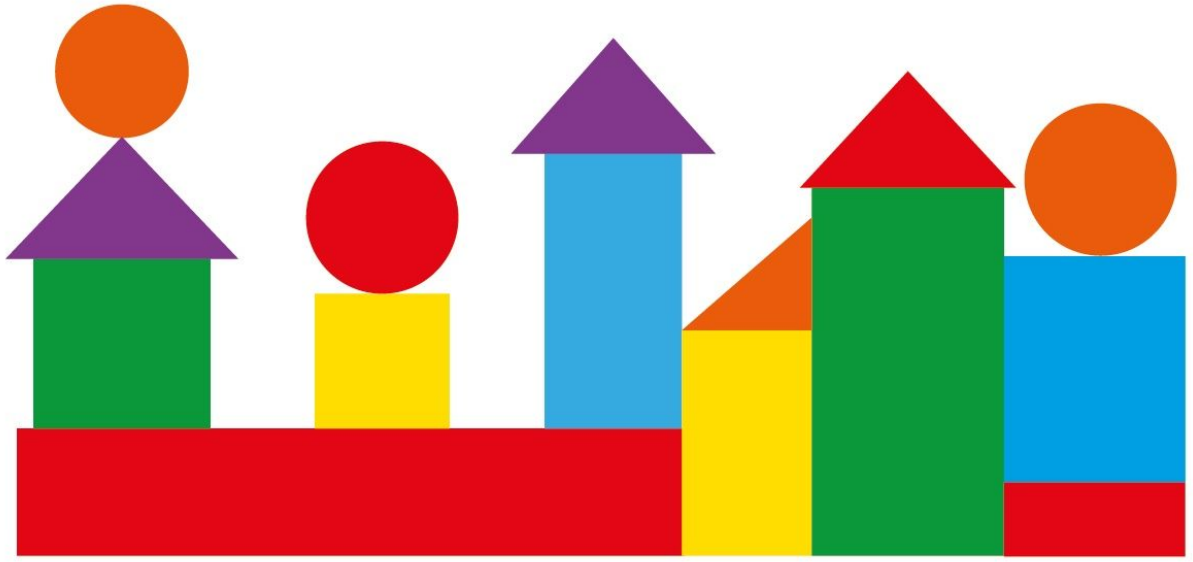

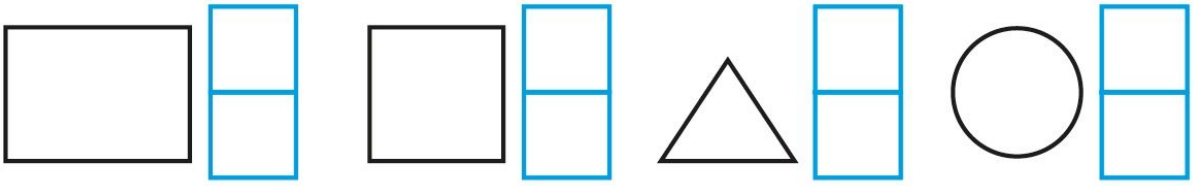

Policz i napisz z ilu trójkątów, kół, kwadratów i prostokątów zbudowano ten zamek. Których figur użyto najwięcej?

Połącz każdą kopertę ze znaczkiem, którego cena jest o 4 większa od podanej na kopercie.

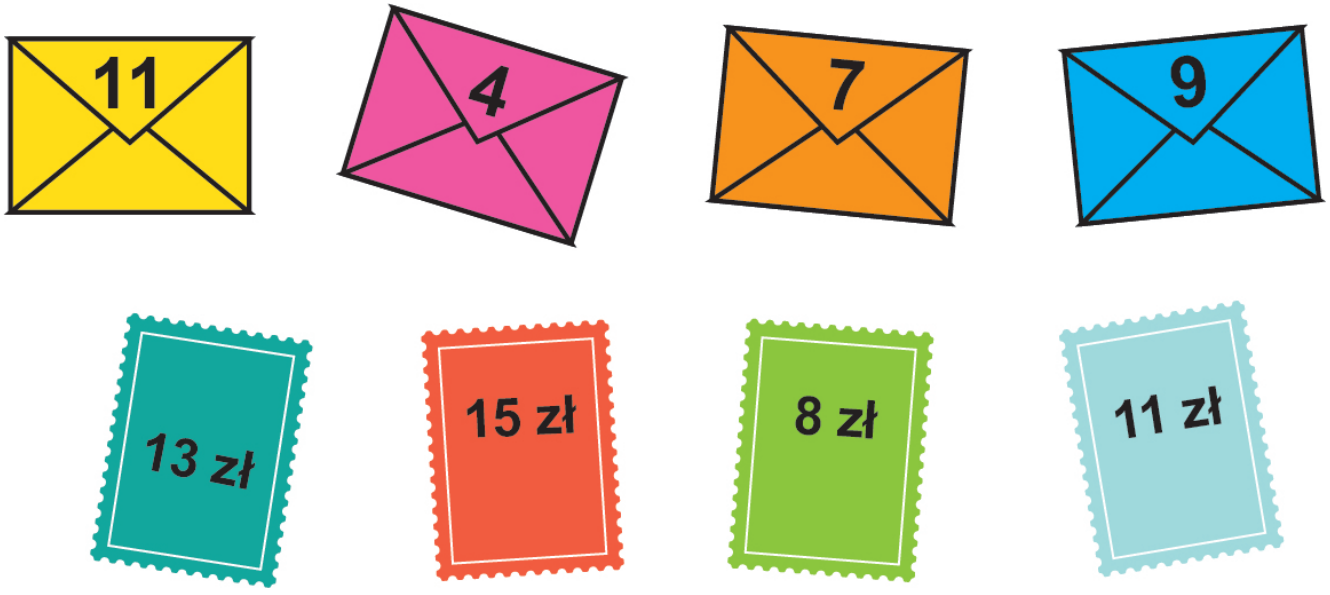

Oblicz. Połącz działania z wynikami a dowiesz się w jakich miastach były dzieci.

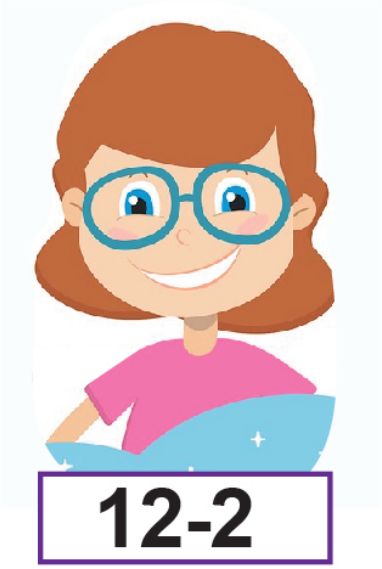

Zosia

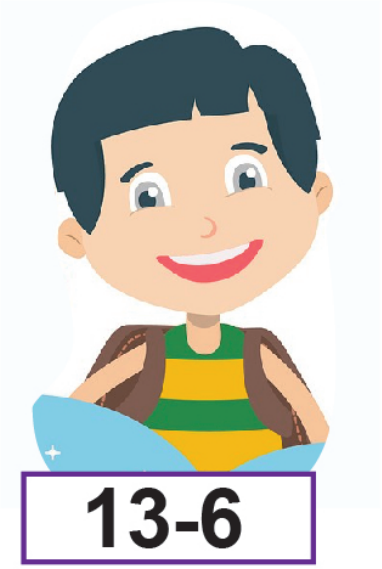

Tomek

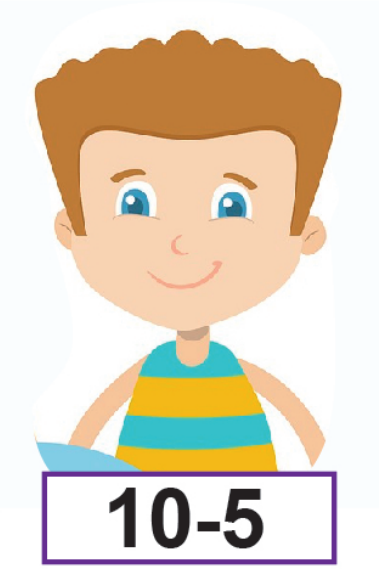

Filip

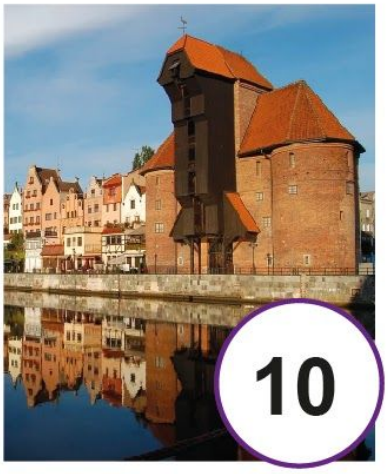

Gdańsk

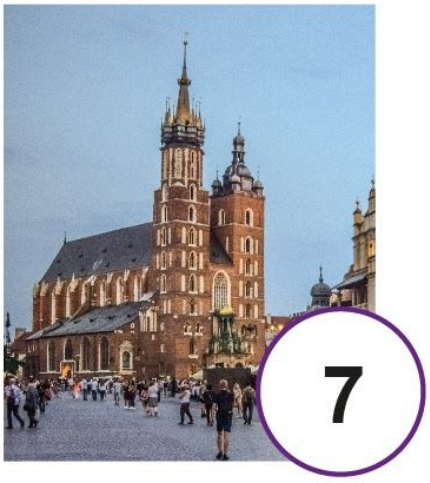

Kraków

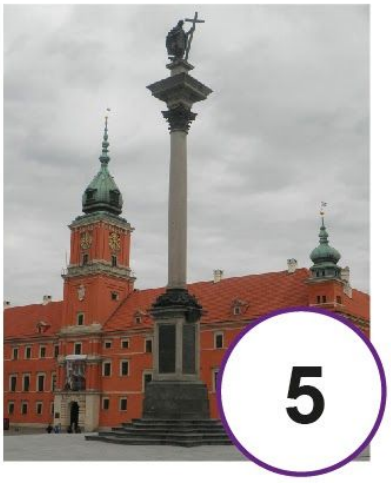

Warszawa

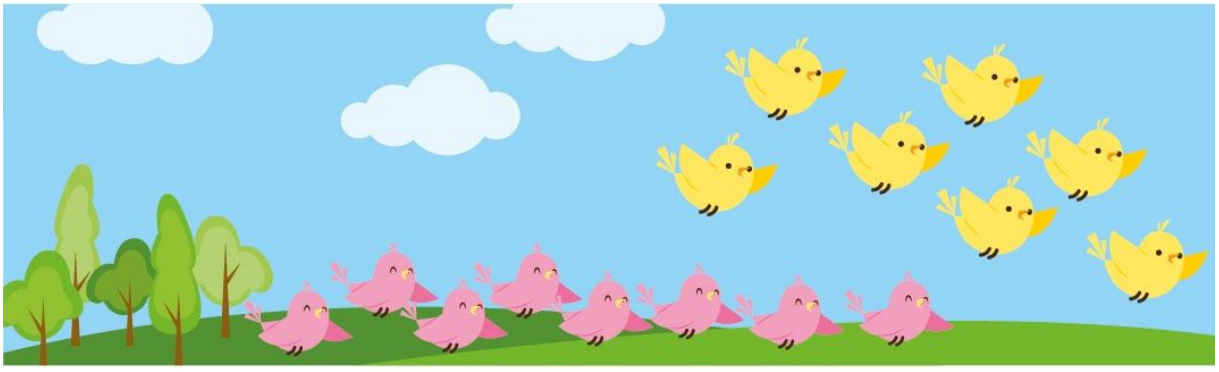

Do każdej ilustracji wybierz odpowiednie działanie.

8 + 7 = 15

15 - 7 = 8

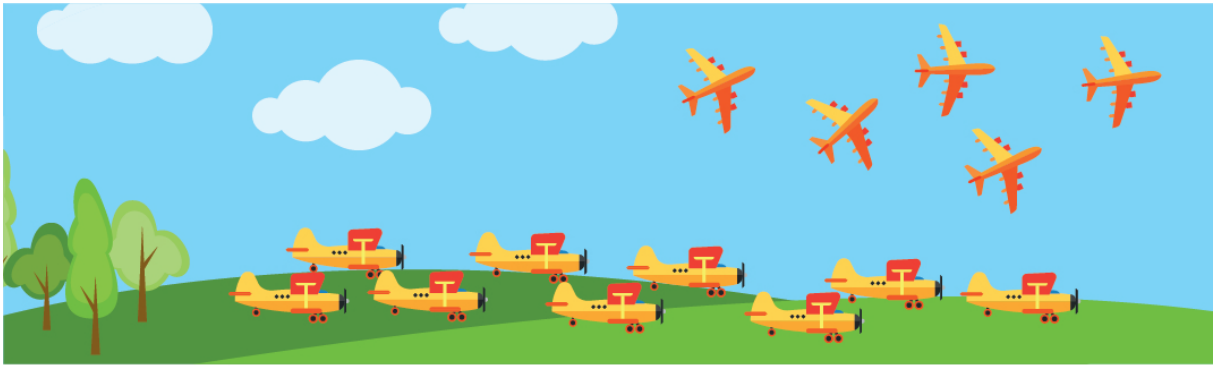

14 - 5 = 9

9 + 5 = 14

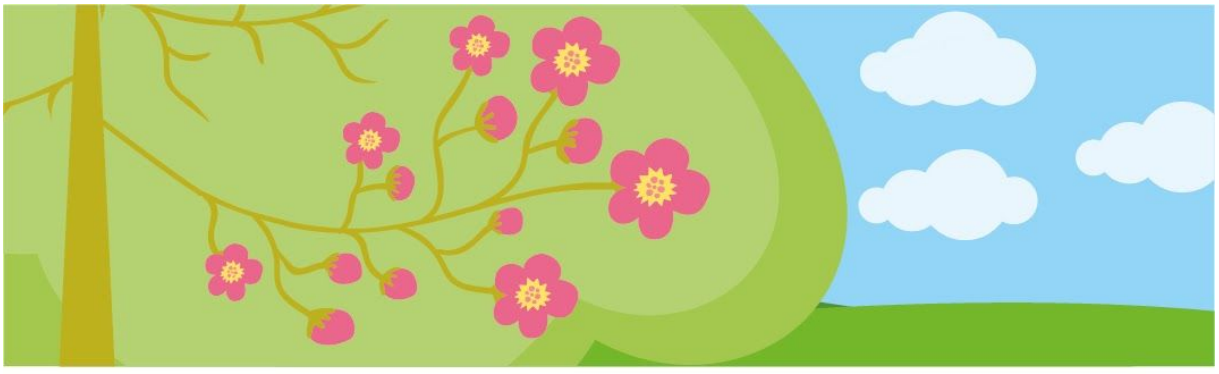

7 + 6 = 13

13 - 6 = 7